TRACER LE SYMÉTRIQUE D'UNE FIGURE

EX 1

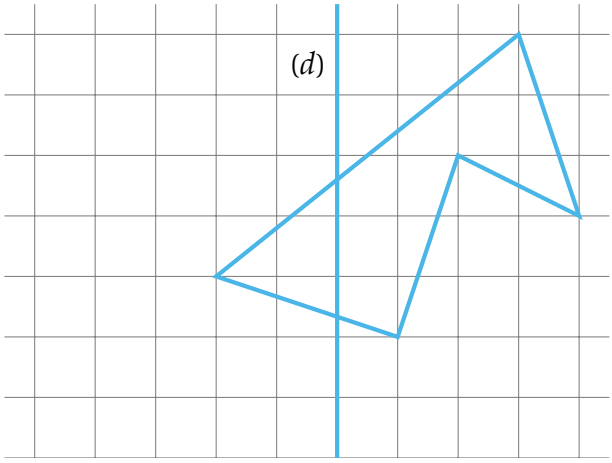

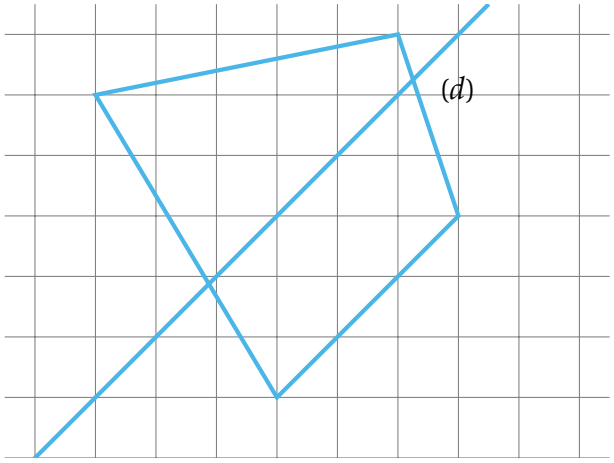

Construire le symétrique de chacune des figures par rapport à la droite (d).

EX 2

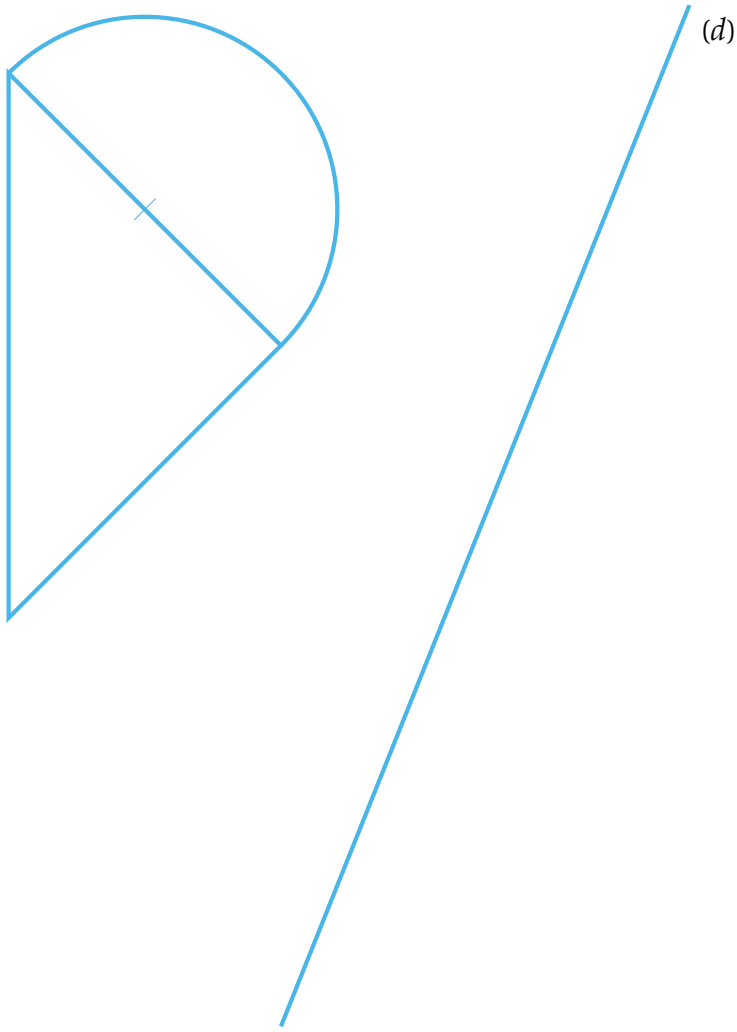

Construire le symétrique de cette figure par rapport à la droite (d).

COOPMATHS CC by-sa

TRACER LE SYMÉTRIQUE D'UNE FIGURE

EX 3

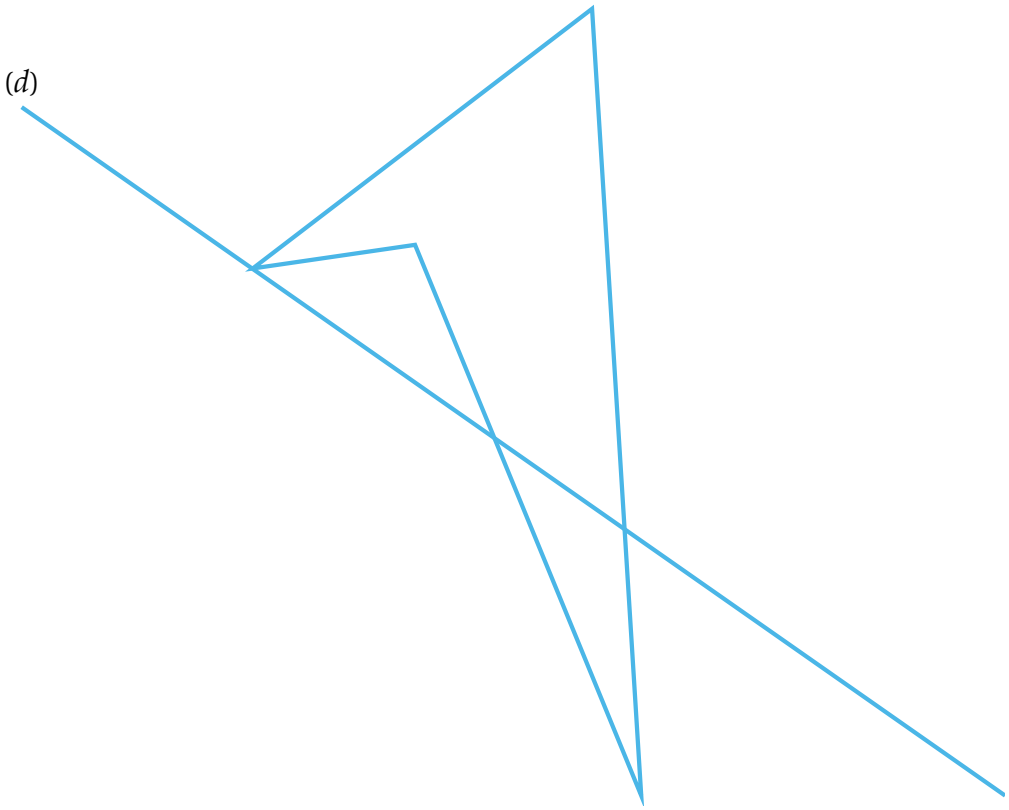

Tracer le symétrique de ce quadrilatère par rapport à la droite (d).

EX 4

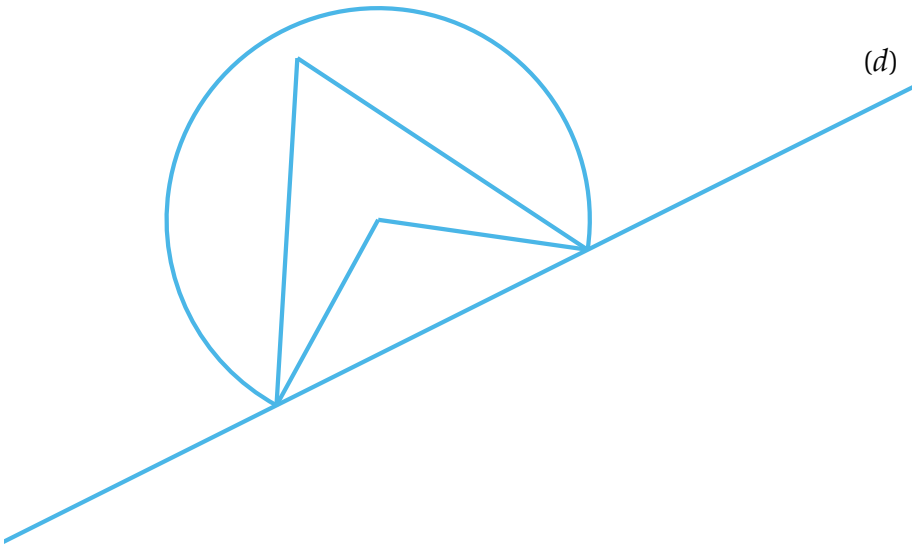

Tracer l'image de la figure suivante par la symétrie d'axe (d).

COOP MATHS CC by-sa